Prénom : .....

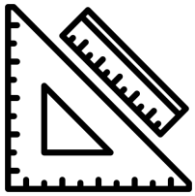

LE GÉOMÈTRE ★★

1	2	3	4	5
6	7	8	9	10
11	12	13	14	15

COMMENT FAIRE ?

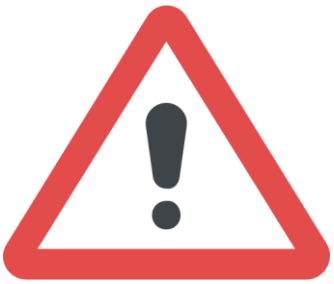

A) Je trouve l'objet que je dois mesurer dans la liste.

B) Je choisis le meilleur instrument de mesure pour faire la mesure.

C) Je mesure et j'inscris la mesure de l'objet avec l'unité la plus adaptée.

	LE GÉOMÈTRE			1
			L'objet A mesure :	
☐	☐	☐		

	LE GÉOMÈTRE			2
			L'objet B mesure :	
☐	☐	☐		

	LE GÉOMÈTRE			3
			L'objet C mesure :	
☐	☐	☐		

	LE GÉOMÈTRE			4
			L'objet D mesure :	
☐	☐	☐		

	LE GÉOMÈTRE			5
			L'objet E mesure :	
☐	☐	☐		

	LE GÉOMÈTRE			6
			L'objet F mesure :	
☐	☐	☐		

	LE GÉOMÈTRE			7
			L'objet G mesure :	
☐	☐	☐		

	LE GÉOMÈTRE			8
			L'objet H mesure :	
☐	☐	☐		

	LE GÉOMÈTRE			9
			L'objet I mesure :	
☐	☐	☐		

	LE GÉOMÈTRE			10
			L'objet J mesure :	
☐	☐	☐		

	LE GÉOMÈTRE			11
			L'objet K mesure :	
☐	☐	☐		

	LE GÉOMÈTRE			12
			L'objet L mesure :	
☐	☐	☐		

	LE GÉOMÈTRE			13
			L'objet M mesure :	
☐	☐	☐		

	LE GÉOMÈTRE			14
			L'objet N mesure :	
☐	☐	☐		

	LE GÉOMÈTRE			15
			L'objet O mesure :	
☐	☐	☐		